Тест

Документ создан: 29.10.2019 22:31

Группа вопросов 1 (10/10 вопросов)

*Вопрос 1.

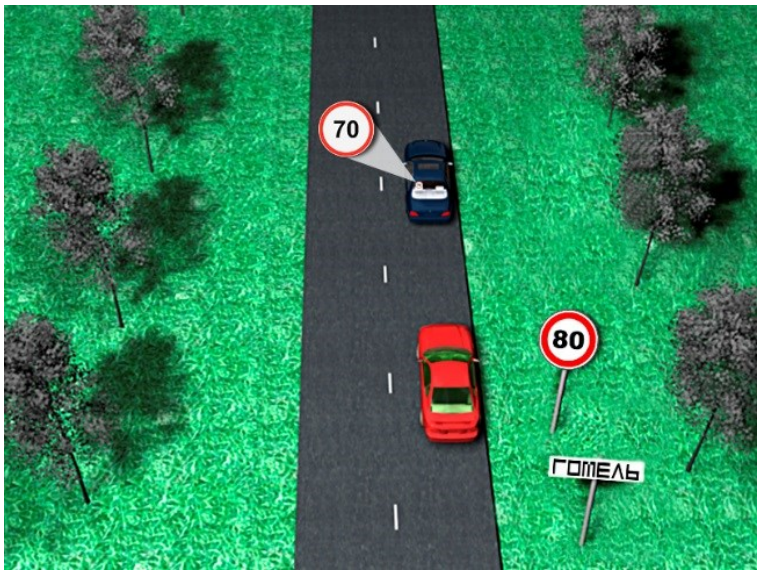

Выбор одного ответа, 1 балл, 1 попытка*

С какой максимальной скоростью разрешается движение синему легковому автомобилю, управляемому водителем со стажем менее 2 лет, с опознавательным знаком "Ограничение скорости" в населённом пункте в показанной ситуации?

В поле столбика ввести +

Верный	Варианты ответов
	60 км/ч.
+	70 км/ч.
	80 км/ч
	90 км/ч.

Комментарий

ПДД допускают в ряде случаев двигаться в данной ситуации в населенном пункте с максимальной скоростью, указанной на дорожном знаке 80 км/ч, но далеко не всем. Для водителя со стажем вождения менее 2 лет в населенном пункте эта скорость может также увеличена с 60 км/ч, но не до 80 км/ч. Водителю со стажем до двух лет нельзя превышать скорость, установленную на опознавательном знаке в соответствии с правилами.

п.90. С учетом дорожных условий и обеспечения безопасности дорожного движения разрешенная пунктами 88 и 89 настоящих Правил скорость движения может быть изменена (понижена или повышена) применением дорожных знаков «Ограничение максимальной скорости».

Действие дорожных знаков «Ограничение максимальной скорости» не распространяется на указанные в пункте 88 настоящих Правил транспортные средства, буксирующие механические транспортные средства, и на транспортные средства, перечисленные в подпунктах 89.4–89.7 пункта 89 настоящих Правил, если указанная на этих знаках величина скорости превышает ограничение максимальной скорости, установленной в данных положениях.

п. 88. В населенных пунктах разрешается движение транспортных средств со скоростью не более 60 км/ч, а буксирующим механические транспортные средства — не более 50 км/ч, в жилых и пешеходных зонах, на прилегающих территориях — не более 20 км/ч.

п.91. Водителю запрещается:

91.3. превышать скорость движения, указанную на опознавательном знаке «Ограничение скорости», установленном на транспортном средстве в соответствии с подпунктом 201.5 пункта 201 настоящих Правил.

*Вопрос 2.

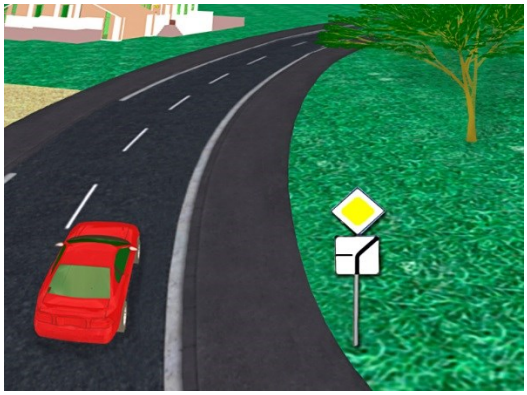

Выбор одного ответа, 1 балл, 1 попытка*

Обязан ли водитель подавать сигнал световым указателем поворота в показанной ситуации при движении по главной дороге?

Верный	Варианты ответов
	Нет, не обязан.
+	Да, обязан.

Комментарий

Знак «Главная дорога» установлен с табличкой «Направление главной дороги», которая применяется, если на перекрестке главная дорога меняет направление. В данной ситуации главная дорога поворачивает на перекрестке направо. А при повороте направо необходимо подавать сигнал правого поворота.

56. Перед началом движения, перестроением, поворотом налево или направо, разворотом и остановкой водитель обязан подавать сигнал световыми указателями поворота соответствующего направления, а если они отсутствуют или неисправны либо включена аварийная световая сигнализация, — рукой, убедившись, что его действия будут безопасны и не создадут препятствия для дорожного движения.

*Вопрос 3.

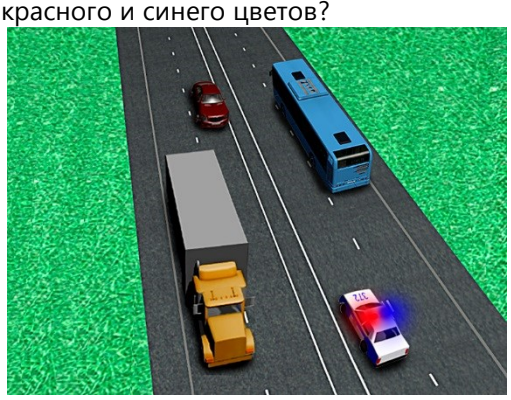

Выбор одного ответа, 1 балл, 1 попытка*

Водители каких автомобилей должны остановиться на обочине в показанной ситуации при приближении транспортного средства оперативного назначения с включенными маячками красного и синего цветов?

Верный	Варианты ответов
	Только водители автобуса и легкового автомобиля.
	Только водитель автобуса.

Верный	Варианты ответов
+	Водители всех автомобилей.

Комментарий

На данном участке дороги имеется разделительная зона, а не разделительная полоса, поэтому независимо от направления движения водители обязаны остановиться на обочине справа для обеспечения безопасного проезда автомобиля оперативного назначения с включенными маяками синего и красного цветов.

п.26. ...При приближении транспортного средства оперативного назначения с включенными маячками синего и красного цветов водители попутных, а при отсутствии разделительной полосы также водители и встречных транспортных средств должны остановиться на обочине, а при ее отсутствии — занять крайнее правое положение в правой полосе движения и остановиться...

п.2.57. разделительная зона — выделенный горизонтальной дорожной разметкой элемент дороги, разделяющий смежные проезжие части и не предназначенный для движения или остановки транспортных средств и пешеходов вне специально обозначенных мест;

п.2.58. разделительная полоса — выделенный конструктивно элемент дороги, разделяющий смежные проезжие части и не предназначенный для движения или остановки транспортных средств и пешеходов вне специально оборудованных и обозначенных мест;

*Вопрос 4.

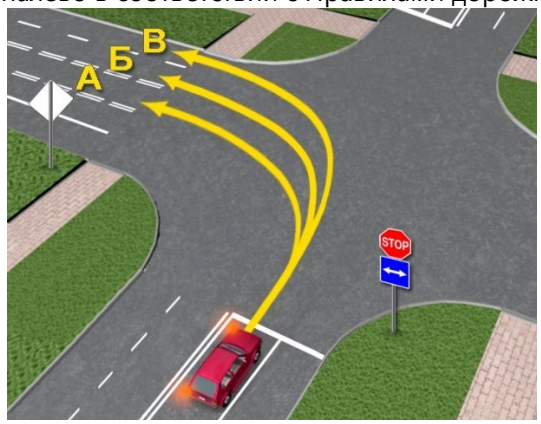

Выбор одного ответа, 1 балл, 1 попытка*

По какой из указанных траекторий водитель легкового автомобиля должен выполнить поворот налево в соответствии с Правилами дорожного движения?

Верный	Варианты ответов
	Только по траектории А.
	Только по траектории Б.
+	Только по траектории В.
	По траектории Б или В.
	По любой из показанных траекторий.

Комментарий

Происходит поворот на дорогу с реверсивным движением. а в соответствии с п.83. При повороте на дорогу с реверсивным движением водитель должен управлять транспортным средством таким образом, чтобы при выезде с пересечения проезжих частей дорог транспортное средство заняло крайнюю правую полосу движения. Перестроение можно производить только после того, как водитель убедится, что движение в данном направлении разрешается и по другим полосам движения.

*Вопрос 5.

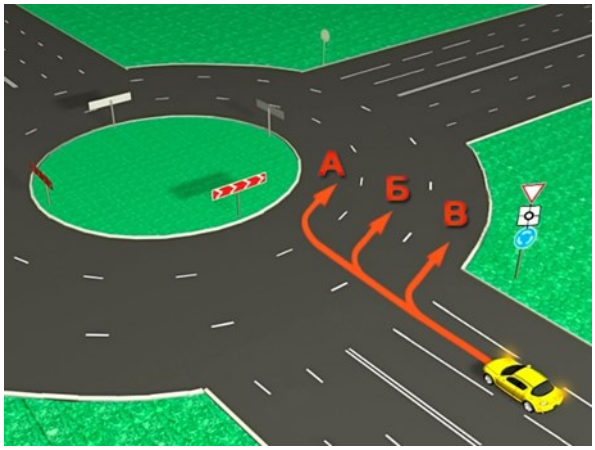

Выбор одного ответа, 1 балл, 1 попытка*

По какой траектории водителю автомобиля разрешается въехать на перекрёсток, на котором организованно круговое движение для последующего съезда направо?

Верный	Варианты ответов
	По траектории А.
	По траектории Б.
	По траектории В.
+	По любой траектории из указанных.

Комментарий

В большинстве случаев водители поедут по траектории Б. Но здесь нет информационно-указательных знаков, определяющих порядок движения. ПДД не требуют при въезде и выезде с перекрестка, где организовано круговое движение занимать соответствующее крайнее положение. Кроме того, на таких перекрестках не запрещено и перестроение. Только не забывайте, что при перестроении, вы должны будете уступить дорогу транспортным средствам, движущимся попутно, без изменения их направления движения.

п.63. Перед разворотом, поворотом налево или направо водитель обязан, не создавая препятствия и опасности для движения других участников дорожного движения, занять соответствующее крайнее положение на проезжей части дороги, предназначенной для движения в данном направлении, кроме случаев, когда поворот при въезде на перекресток и выезде с него совершается в тех местах, где организовано круговое движение, а также в местах, где направление движения по проезжей части дороги (перекрестку) определено дорожными знаками и (или) горизонтальной дорожной разметкой.

п.60. Перестроение транспортных средств на перекрестке запрещается, кроме перекрестка, на котором организовано круговое движение.

*Вопрос 6.

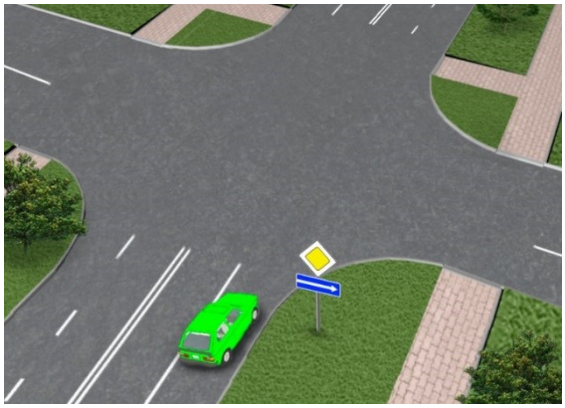

Выбор одного ответа, 1 балл, 1 попытка*

В каких направлениях разрешено продолжить движение водителю легкового автомобиля в показанной ситуации?

Верный	Варианты ответов
	Прямо, направо и на разворот.
	Только направо.
+	Прямо и направо.
	Прямо на разворот.
	Во всех направлениях.

Комментарий

Знак 5.7.1 «Выезд на дорогу с односторонним движением» не запрещает на перекрестке продолжить движение прямо, направо и даже развернуться. Вот налево по дороге с односторонним движением ехать навстречу общему потоку нельзя. но разворот в данной ситуации из правой полосы запрещается.

п. 63. Перед разворотом, поворотом налево или направо водитель обязан, не создавая препятствия и опасности для движения других участников дорожного движения, занять соответствующее крайнее положение на проезжей части дороги, предназначенной для движения в данном направлении, кроме случаев, когда поворот при въезде на перекресток и выезде с него совершается в тех местах, где организовано круговое движение, а также в местах, где направление движения по проезжей части дороги (перекрестку) определено дорожными знаками и (или) горизонтальной дорожной разметкой.

Вопрос 7. Выбор одного ответа, 1 балл, 1 попытка

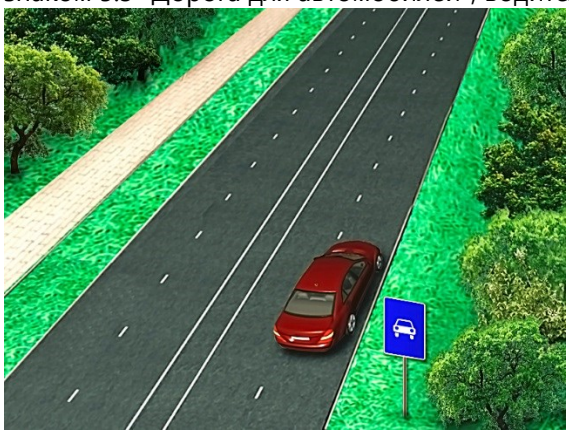

С какой максимальной скоростью разрешается двигаться по дороге, обозначенной дорожным знаком 5.3 "Дорога для автомобилей", водителю легкового автомобиля?

Верный	Варианты ответов
	90 км/ч.
	100 км/ч.
+	110 км/ч.
	120 км/ч.

Комментарий

На данной дороге действуют требования правил, как и на автомагистрали.

п. 132. Требования настоящих Правил, установленные для движения по автомагистрали, распространяются также на дороги, обозначенные дорожным знаком «Дорога для автомобилей».

89.1. легковым автомобилям и грузовым автомобилям с технически допустимой общей массой не более 3,5 тонны на автомагистралях — не более 110 км/ч, на остальных дорогах — не более 90 км/ч;

Вопрос 8. Выбор одного ответа, 1 балл, 1 попытка

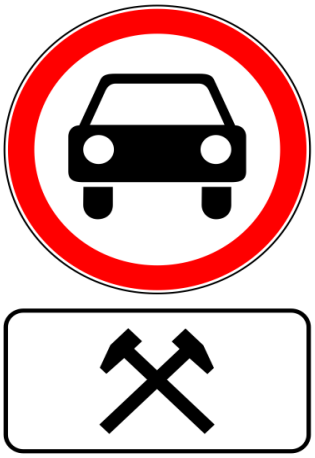

При каких условиях из перечисленных ниже разрешается движение механических транспортных средств по дороге, обозначенной такими знаками?

Верный	Варианты ответов
	По рабочим дням.
+	По выходным дням.
	По субботним, воскресным и праздничным дням.
	По любым дням, в темное время суток.

Комментарий

Как правило, все субботние, воскресные и праздничные дни — это официальные выходные. Но есть еще официальные переносы рабочих дней на субботы. Поэтому наиболее точный ответ - выходные.

Вопрос 9. Выбор одного ответа, 1 балл, 1 попытка

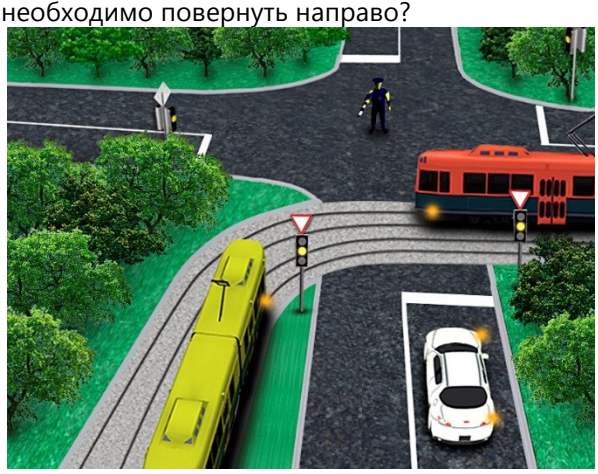

Как в показанной ситуации должен поступить водитель легкового автомобиля, если ему необходимо повернуть направо?

Верный	Варианты ответов
	Уступить дорогу только трамваю, находящемуся слева.

Верный	Варианты ответов
+	Уступить дорогу обоим трамваям.
	Уступить дорогу только трамваю, находящемуся справа.
	Проехать перекресток первым.

Комментарий

Регулировщик разрешает движение в данной ситуации всем, но трамваи имеют преимущество.

п. 36.2. правая рука вытянута вперед:

36.2.1. со стороны левого бока разрешено: трамваю — движение налево, другим транспортным средствам — движение во всех направлениях;

36.2.2. со стороны груди: всем транспортным средствам разрешено движение только направо;

п. 105. Если сигналы регулировщика или светофора разрешают движение одновременно трамваю и другим транспортным средствам, то трамвай имеет преимущество независимо от направления его движения…

Вопрос 10. Выбор одного ответа, 1 балл, 1 попытка

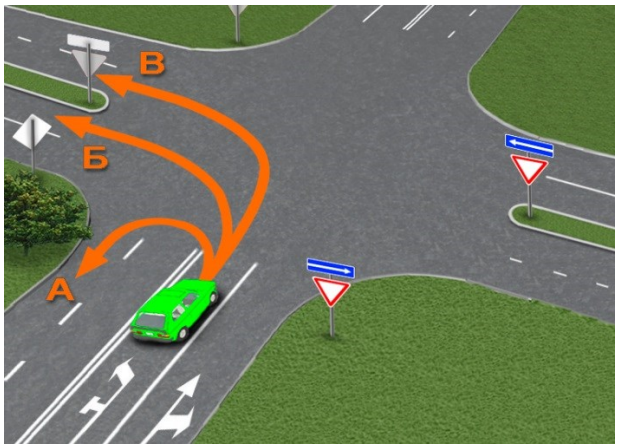

В каких направлениях разрешено продолжить движение водителю автомобиля в данной ситуации?

Верный	Варианты ответов
	Только по направлению А.
	По направлениям Б и В
	По направлениям А и Б.
+	По направлениям А и В.
	Только по направлению В.

Комментарий

Знаки 5.7.1 и 5.7.2 «Выезд на дорогу с односторонним движением» установлены перед пересечениями с проезжими частями, на которых организовано движение в одностороннем направлении, что не запрещает на перекрестке развернуться. а вот разметка 1.18.10 — на ближайшую проезжую часть дороги поворот налево запрещен, на следующем пересечении — налево, а также на разворот в случае нанесения разметки в крайней левой полосе движения в данном направлении;